CENTRALNA KOMISJA EGZAMINACYJNA

Arkusz zawiera informacje prawnie chronione do momentu rozpoczęcia egzaminu.

Układ graficzny © CKE 2013

**UZUPEŁNIA ZDAJĄCY**

**KOD** **PESEL**

| | | | | | | | | | | | | |
|---|---|---|---|---|---|---|---|---|---|---|---|---|
| | | | | | | | | | | | | |

*miejsce na naklejkę*

☐ dysleksja

# EGZAMIN MATURALNY Z MATEMATYKI

## POZIOM ROZSZERZONY

**9 MAJA 2016**

**Godzina rozpoczęcia: 9:00**

**Czas pracy: 180 minut**

**Liczba punktów do uzyskania: 50**

MMA-R1_1P-162

**Instrukcja dla zdającego**

1. Sprawdź, czy arkusz egzaminacyjny zawiera 24 strony (zadania 1–11). Ewentualny brak zgłoś przewodniczącemu zespołu nadzorującego egzamin.
2. Rozwiązania zadań i odpowiedzi wpisuj w miejscu na to przeznaczonym.
3. Pamiętaj, że pominięcie argumentacji lub istotnych obliczeń w rozwiązaniu zadania otwartego może spowodować, że za to rozwiązanie nie będziesz mógł dostać pełnej liczby punktów.
4. Pisz czytelnie i używaj tylko długopisu lub pióra z czarnym tuszem lub atramentem.
5. Nie używaj korektora, a błędne zapisy wyraźnie przekreśl.
6. Pamiętaj, że zapisy w brudnopisie nie będą oceniane.
7. Możesz korzystać z zestawu wzorów matematycznych, cyrkla i linijki oraz kalkulatora prostego.
8. Na tej stronie oraz na karcie odpowiedzi wpisz swój numer PESEL i przyklej naklejkę z kodem.
9. Nie wpisuj żadnych znaków w części przeznaczonej dla egzaminatora.

Arkusze maturalne + skuteczne metody rozwiązań • Matura matematyka PP i PR • wielkimatematyk.pl

## Zadanie 1. *(3 pkt)*

Niech $\log_7 4 = a$. Wyznacz $\log_{\sqrt{2}} 49$ w zależności od $a$.



Arkusze maturalne + skuteczne metody rozwiązań • Matura matematyka PP i PR • wielkimatematyk.pl

Odpowiedź: ..... .

| Wypełnia egzaminator | Nr zadania | 1. |
|---|---|---|
| | Maks. liczba pkt | 3 |
| | Uzyskana liczba pkt | |



Arkusze maturalne + skuteczne metody rozwiązań • Matura matematyka PP i PR • wielkimatematyk.pl

## Zadanie 2. *(5 pkt)*

Wielomian $W(x) = 2x^3 + mx^2 - 22x + n$ jest podzielny przez każdy z dwumianów $x+3$ i $x-4$. Oblicz wartości współczynników *n* i *m* oraz rozwiąż nierówność $W(x) \geq 0$.



Arkusze maturalne + skuteczne metody rozwiązań • Matura matematyka PP i PR • wielkimatematyk.pl

Odpowiedź: ..... .

| Wypełnia egzaminator | Nr zadania | 2. |
|---|---|---|
| | Maks. liczba pkt | 5 |
| | Uzyskana liczba pkt | |



Arkusze maturalne + skuteczne metody rozwiązań • Matura matematyka PP i PR • wielkimatematyk.pl

## Zadanie 3. *(4 pkt)*

Rozwiąż równanie $-2\cos^2 x + 3\sin x + 3 = 0$ w przedziale $< 0, 2\pi >$.



Arkusze maturalne + skuteczne metody rozwiązań • Matura matematyka PP i PR • wielkimatematyk.pl

Odpowiedź: ..... .

| Wypełnia egzaminator | Nr zadania | 3. |
|---|---|---|
| | Maks. liczba pkt | 4 |
| | Uzyskana liczba pkt | |



Arkusze maturalne + skuteczne metody rozwiązań • Matura matematyka PP i PR • wielkimatematyk.pl

## Zadanie 4. *(6 pkt)*

Ciąg $(a, 4, b, c)$ jest arytmetyczny, a ciąg $(a, a+b, 4c)$ jest geometryczny. Oblicz $a$, $b$ i $c$.



Arkusze maturalne + skuteczne metody rozwiązań • Matura matematyka PP i PR • wielkimatematyk.pl

Odpowiedź: ..... .

| Wypełnia egzaminator | Nr zadania | 4. |
|---|---|---|
| | Maks. liczba pkt | 6 |
| | Uzyskana liczba pkt | |



Arkusze maturalne + skuteczne metody rozwiązań • Matura matematyka PP i PR • wielkimatematyk.pl

## Zadanie 5. *(6 pkt)*

W trapezie równoramiennym $ABCD$, w którym $AB \parallel CD$, dane są $|AB| = 84$, $|CD| = 36$, $|BC| = |AD| = 40$. Oblicz promień okręgu wpisanego w trójkąt $ABP$, gdzie $P$ jest punktem przecięcia przekątnych tego trapezu.



Arkusze maturalne + skuteczne metody rozwiązań • Matura matematyka PP i PR • wielkimatematyk.pl

Odpowiedź: ..... .

| Wypełnia egzaminator | Nr zadania | 5. |
|---|---|---|
| | Maks. liczba pkt | 6 |
| | Uzyskana liczba pkt | |



Arkusze maturalne + skuteczne metody rozwiązań • Matura matematyka PP i PR • wielkimatematyk.pl

## Zadanie 6. *(6 pkt)*

Punkty $A = (1, 1)$ i $B = (6, 2)$ są wierzchołkami trójkąta $ABC$. Wysokości trójkąta $ABC$ przecinają się w punkcie $M = (3, 3)$. Oblicz pole tego trójkąta.



Arkusze maturalne + skuteczne metody rozwiązań • Matura matematyka PP i PR • wielkimatematyk.pl

Odpowiedź: ..... .

| Wypełnia egzaminator | Nr zadania | 6. |
|---|---|---|
| | Maks. liczba pkt | 6 |
| | Uzyskana liczba pkt | |



Arkusze maturalne + skuteczne metody rozwiązań • Matura matematyka PP i PR • wielkimatematyk.pl

## Zadanie 7. *(3 pkt)*

Reszta z dzielenia liczby naturalnej $a$ przez 6 jest równa 1. Reszta z dzielenia liczby naturalnej $b$ przez 6 jest równa 5. Uzasadnij, że liczba $a^2 - b^2$ jest podzielna przez 24.



Arkusze maturalne + skuteczne metody rozwiązań • Matura matematyka PP i PR • wielkimatematyk.pl

| Wypełnia egzaminator | Nr zadania | 7. |
|---|---|---|
| | Maks. liczba pkt | 3 |
| | Uzyskana liczba pkt | |



Arkusze maturalne + skuteczne metody rozwiązań • Matura matematyka PP i PR • wielkimatematyk.pl

## Zadanie 8. *(6 pkt)*

W ostrosłupie prawidłowym czworokątnym *ABCDS* o podstawie *ABCD* wysokość jest równa 5, a kąt między sąsiednimi ścianami bocznymi ostrosłupa ma miarę $120^\circ$. Oblicz objętość tego ostrosłupa.



Arkusze maturalne + skuteczne metody rozwiązań • Matura matematyka PP i PR • wielkimatematyk.pl

Odpowiedź: ..... .

| Wypełnia egzaminator | Nr zadania | 8. |
|---|---|---|
| | Maks. liczba pkt | 6 |
| | Uzyskana liczba pkt | |



Arkusze maturalne + skuteczne metody rozwiązań • Matura matematyka PP i PR • wielkimatematyk.pl

## Zadanie 9.

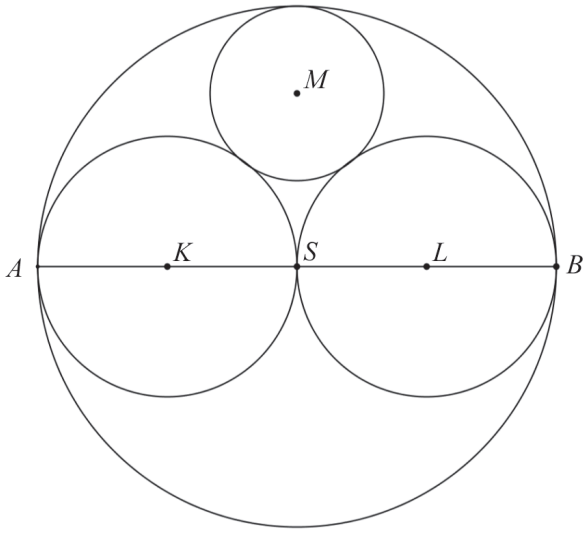

*(3 pkt)*

Dany jest okrąg o średnicy $AB$ i środku $S$ oraz dwa okręgi o średnicach $AS$ i $BS$. Okrąg o środku $M$ i promieniu $r$ ma z każdym z danych okręgów dokładnie jeden punkt wspólny (zobacz rysunek). Wykaż, że $r = \frac{1}{6}|AB|$.

Arkusze maturalne + skuteczne metody rozwiązań • Matura matematyka PP i PR • wielkimatematyk.pl

| Wypełnia egzaminator | Nr zadania | 9. |
|---|---|---|
| | Maks. liczba pkt | 3 |
| | Uzyskana liczba pkt | |



Arkusze maturalne + skuteczne metody rozwiązań • Matura matematyka PP i PR • wielkimatematyk.pl

## Zadanie 10. *(5 pkt)*

W urnie znajduje się 20 kul: 9 białych, 9 czerwonych i 2 zielone. Z tej urny losujemy bez zwracania 3 kule. Oblicz prawdopodobieństwo zdarzenia polegającego na tym, że co najmniej dwie z wylosowanych kul są tego samego koloru.



Arkusze maturalne + skuteczne metody rozwiązań • Matura matematyka PP i PR • wielkimatematyk.pl

Odpowiedź: ..... .

| Wypełnia egzaminator | Nr zadania | 10. |
|---|---|---|
| | Maks. liczba pkt | 5 |
| | Uzyskana liczba pkt | |



Arkusze maturalne + skuteczne metody rozwiązań • Matura matematyka PP i PR • wielkimatematyk.pl

## Zadanie 11. *(3 pkt)*

Rozpatrujemy wszystkie liczby naturalne dziesięciocyfrowe, w zapisie których mogą występować wyłącznie cyfry 1, 2, 3, przy czym cyfra 1 występuje dokładnie trzy razy. Uzasadnij, że takich liczb jest 15 360.



Arkusze maturalne + skuteczne metody rozwiązań • Matura matematyka PP i PR • wielkimatematyk.pl

Odpowiedź: ..... .

| Wypełnia egzaminator | Nr zadania | 11. |
|---|---|---|
| | Maks. liczba pkt | 3 |
| | Uzyskana liczba pkt | |



Arkusze maturalne + skuteczne metody rozwiązań • Matura matematyka PP i PR • wielkimatematyk.pl

# BRUDNOPIS *(nie podlega ocenie)*



Arkusze maturalne + skuteczne metody rozwiązań • Matura matematyka PP i PR • wielkimatematyk.pl