CENTRALNA KOMISJA EGZAMINACYJNA

Arkusz zawiera informacje prawnie chronione do momentu rozpoczęcia egzaminu.

WYPEŁNIA ZDAJĄCY

KOD	PESEL

Miejsce na naklejkę.
Sprawdź, czy kod na naklejce to **M-100**.
Jeżeli tak – przyklej naklejkę.
Jeżeli nie – zgłoś to nauczycielowi.

Egzamin maturalny *Formuła 2023*

MATEMATYKA

Poziom rozszerzony

Symbol arkusza
MMAP-R0-**100**-2506

DATA: **6 czerwca 2025 r.**

GODZINA ROZPOCZĘCIA: **9:00**

CZAS TRWANIA: **180 minut**

LICZBA PUNKTÓW DO UZYSKANIA: **50**

Przed rozpoczęciem pracy z arkuszem egzaminacyjnym

1. Sprawdź, czy nauczyciel przekazał Ci **właściwy arkusz egzaminacyjny**, tj. arkusz we **właściwej formule**, z **właściwego przedmiotu** na **właściwym poziomie**.
2. Jeżeli przekazano Ci **niewłaściwy** arkusz – natychmiast zgłoś to nauczycielowi. Nie rozrywaj banderol.
3. Jeżeli przekazano Ci **właściwy** arkusz – rozerwij banderole po otrzymaniu takiego polecenia od nauczyciela. Zapoznaj się z instrukcją na stronie 2.

Układ graficzny
© CKE 2022

Arkusze maturalne i kursy do matury z matematyki PP i PR • WielkiMatematyk.pl

Instrukcja dla zdającego

1. Sprawdź, czy arkusz egzaminacyjny zawiera 29 stron (zadania 1–12). Ewentualny brak zgłoś przewodniczącemu zespołu nadzorującego egzamin.
2. Na pierwszej stronie arkusza oraz na karcie odpowiedzi wpisz swój numer PESEL i przyklej naklejkę z kodem.
3. Pamiętaj, że pominięcie argumentacji lub istotnych obliczeń w rozwiązaniu zadania może spowodować, że za to rozwiązanie nie otrzymasz pełnej liczby punktów.
4. Rozwiązania zadań i odpowiedzi wpisuj w miejscu na to przeznaczonym.
5. Pisz czytelnie i używaj tylko długopisu lub pióra z czarnym tuszem lub atramentem.
6. Nie używaj korektora, a błędne zapisy wyraźnie przekreśl.
7. Pamiętaj, że zapisy w brudnopisie nie będą oceniane.
8.

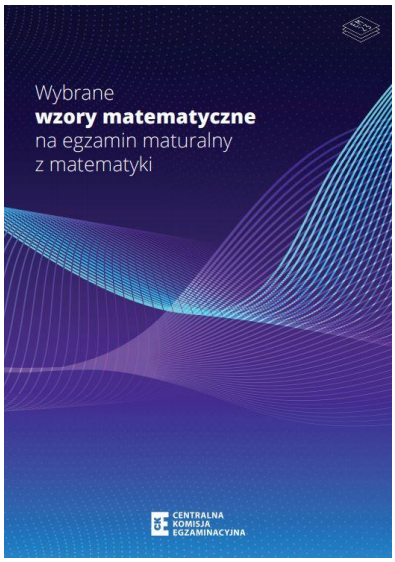

Możesz korzystać z *Wybranych wzorów matematycznych*, z cyrkla i linijki oraz z kalkulatora prostego. Upewnij się, czy przekazano Ci broszurę z okładką taką jak widoczna poniżej.

Arkusze maturalne i kursy do matury z matematyki PP i PR • WielkiMatematyk.pl

Zadania egzaminacyjne są wydrukowane na następnych stronach.

Arkusze maturalne i kursy do matury z matematyki PP i PR • WielkiMatematyk.pl

Zadanie 1. (0–3)

Sklep AGD prowadzi sprzedaż wysyłkową pralek. Prawdopodobieństwo uszkodzenia podczas transportu pralki wysłanej przez ten sklep do klienta jest równe $0{,}02$.

Oblicz prawdopodobieństwo zdarzenia A polegającego na tym, że spośród 10 pralek wysłanych dziesięciu klientom przez ten sklep co najwyżej jedna ulegnie uszkodzeniu podczas transportu. Wynik zapisz w postaci ułamka dziesiętnego w zaokrągleniu do części tysięcznych. Zapisz obliczenia.

Arkusze maturalne i kursy do matury z matematyki PP i PR • WielkiMatematyk.pl

Zadanie 2. (0–3)

Wykaż, że jeżeli $a = \log_2 14$ **oraz** $b = \log_{\sqrt{2}} 27$, **to** $\log_7 54 = \frac{b+2}{2a-2}$.

Arkusze maturalne i kursy do matury z matematyki PP i PR • WielkiMatematyk.pl

Zadanie 3. (0–3)

Rozważamy wszystkie liczby naturalne sześciocyfrowe, w których zapisie dziesiętnym iloczyn cyfr jest liczbą parzystą mniejszą od 5.

Oblicz, ile jest wszystkich takich liczb sześciocyfrowych. Zapisz obliczenia.

Arkusze maturalne i kursy do matury z matematyki PP i PR • WielkiMatematyk.pl

Kolejne zadania egzaminacyjne są wydrukowane na następnych stronach.

Arkusze maturalne i kursy do matury z matematyki PP i PR • WielkiMatematyk.pl

Zadanie 4.

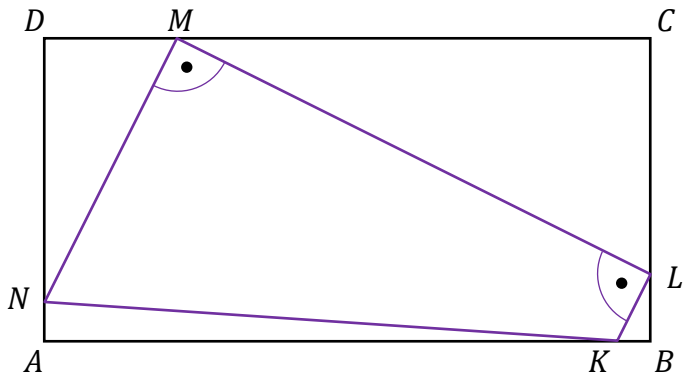

(0–3)

Dany jest prostokąt $ABCD$, w którym $|AB| = 2 \cdot |AD|$. Na bokach AB, BC, CD oraz DA tego prostokąta obrano punkty – odpowiednio – K, L, M oraz N (przy czym każdy z tych punktów leży na dokładnie jednym boku prostokąta $ABCD$). Czworokąt $KLMN$ jest trapezem prostokątnym (zobacz rysunek), a wysokość LM tego trapezu jest równoległa do przekątnej BD prostokąta.

Wykaż, że stosunek pola trójkąta MDN do pola trójkąta KBL jest równy 16.

Arkusze maturalne i kursy do matury z matematyki PP i PR • WielkiMatematyk.pl

Arkusze maturalne i kursy do matury z matematyki PP i PR • WielkiMatematyk.pl

Zadanie 5. (0–4)

Wyznacz wszystkie wartości parametru m, dla których równanie

$$x^2 + 2mx + 2m - 1 = 0$$

ma dwa różne rozwiązania rzeczywiste x_1 , x_2 spełniające warunek

$$m\left(x_1^2 + x_2^2\right) = 3m \cdot x_1 \cdot x_2 + 2$$

Zapisz obliczenia.

Arkusze maturalne i kursy do matury z matematyki PP i PR • WielkiMatematyk.pl

Arkusze maturalne i kursy do matury z matematyki PP i PR • WielkiMatematyk.pl

Zadanie 6. (0–4)

Rozwiąż równanie

$$\cos(2x) + 2\cos^2(3x) + \cos(4x) = 0$$

w przedziale $[0, \pi]$**. Zapisz obliczenia.**

Arkusze maturalne i kursy do matury z matematyki PP i PR • WielkiMatematyk.pl

Arkusze maturalne i kursy do matury z matematyki PP i PR • WielkiMatematyk.pl

Zadanie 7. (0–4)

Na czworokącie wypukłym $ABCD$ o bokach długości: $|AB| = 3$, $|BC| = 3$, $|CD| = 5$ oraz $|DA| = 8$, opisano okrąg.

Oblicz promień tego okręgu. Zapisz obliczenia.

Arkusze maturalne i kursy do matury z matematyki PP i PR • WielkiMatematyk.pl

Arkusze maturalne i kursy do matury z matematyki PP i PR • WielkiMatematyk.pl

Zadanie 8. (0–4)

Wielomian f zmiennej rzeczywistej x jest określony wzorem $f(x) = x^3 + ax^2 + bx + c$, gdzie $a, b, c \in \mathbb{R}$. Liczba (-2) jest miejscem zerowym tego wielomianu. W kartezjańskim układzie współrzędnych (x, y) styczna do wykresu wielomianu f w punkcie A o pierwszej współrzędnej równej (-2) przecina ten wykres w punkcie $P = (1, 9)$.

Wyznacz wzór wielomianu f. Zapisz obliczenia.

Arkusze maturalne i kursy do matury z matematyki PP i PR • WielkiMatematyk.pl

Arkusze maturalne i kursy do matury z matematyki PP i PR • WielkiMatematyk.pl

Zadanie 9. (0–5)

Ciąg (a_n), określony dla każdej liczby naturalnej $n \geq 1$, jest arytmetyczny i rosnący. W tym ciągu $a_6 = 15$ oraz $a_{15} = a_3 \cdot (a_8 - 6)$.
Ciąg (b_n), określony dla każdej liczby naturalnej $n \geq 1$, jest geometryczny i $b_1 = a_{11}$ oraz $b_2 = a_6$.

Oblicz sumę wszystkich wyrazów ciągu (b_n). Zapisz obliczenia.

Arkusze maturalne i kursy do matury z matematyki PP i PR • WielkiMatematyk.pl

Arkusze maturalne i kursy do matury z matematyki PP i PR • WielkiMatematyk.pl

Zadanie 10. (0–5)

Dany jest ostrosłup prawidłowy trójkątny $ABCD$ o podstawie ABC. Płaszczyzna zawierająca krawędź AB podstawy i prostopadła do krawędzi bocznej CD przecina tę krawędź w punkcie E, przy czym $\frac{|CE|}{|DE|} = \frac{3}{11}$.

Oblicz stosunek pola powierzchni całkowitej tego ostrosłupa do pola podstawy ABC. Zapisz obliczenia.

Arkusze maturalne i kursy do matury z matematyki PP i PR • WielkiMatematyk.pl

Arkusze maturalne i kursy do matury z matematyki PP i PR • WielkiMatematyk.pl

Zadanie 11. (0–6)

W kartezjańskim układzie współrzędnych (x, y) dany jest równoległobok $ABCD$ o wierzchołkach $A = (-8, -1)$ i $D = (-13, 9)$ oraz środku symetrii $M = \left(-\frac{9}{2}, 1\right)$. Okrąg $\mathcal{O}$ przechodzi przez początek tego układu i jest styczny do prostych zawierających boki AB i BC tego równoległoboku. Druga współrzędna środka okręgu $\mathcal{O}$ jest liczbą ujemną.

Wyznacz równanie okręgu $\mathcal{O}$. Zapisz obliczenia.

Arkusze maturalne i kursy do matury z matematyki PP i PR • WielkiMatematyk.pl

Arkusze maturalne i kursy do matury z matematyki PP i PR • WielkiMatematyk.pl

Arkusze maturalne i kursy do matury z matematyki PP i PR • WielkiMatematyk.pl

Zadanie 12.

Rozważamy wszystkie graniastosłupy prawidłowe trójkątne o polu powierzchni całkowitej równym $24\sqrt{3}$.

Zadanie 12.1. (0–2)

Wykaż, że objętość V graniastosłupa w zależności od długości a krawędzi podstawy jest określona wzorem

$$V(a) = 6a - \frac{1}{8}a^3$$

Arkusze maturalne i kursy do matury z matematyki PP i PR • WielkiMatematyk.pl

Zadanie 12.2. (0–4)

Objętość V graniastosłupa w zależności od długości a krawędzi podstawy jest określona wzorem

$$V(a) = 6a - \frac{1}{8}a^3$$

dla $a \in \left(0, 4\sqrt{3}\right)$.

Wyznacz długość krawędzi podstawy tego z rozważanych graniastosłupów, którego objętość jest największa. Oblicz tę największą objętość. Zapisz obliczenia.

Arkusze maturalne i kursy do matury z matematyki PP i PR • WielkiMatematyk.pl

Arkusze maturalne i kursy do matury z matematyki PP i PR • WielkiMatematyk.pl

BRUDNOPIS (nie podlega ocenie)

Arkusze maturalne i kursy do matury z matematyki PP i PR • WielkiMatematyk.pl

Arkusze maturalne i kursy do matury z matematyki PP i PR • WielkiMatematyk.pl

MATEMATYKA

Poziom rozszerzony

Formuła 2023

MATEMATYKA

Poziom rozszerzony

Formuła 2023

MATEMATYKA

Poziom rozszerzony

Formuła 2023